DIBUJAR GRÁFICAS

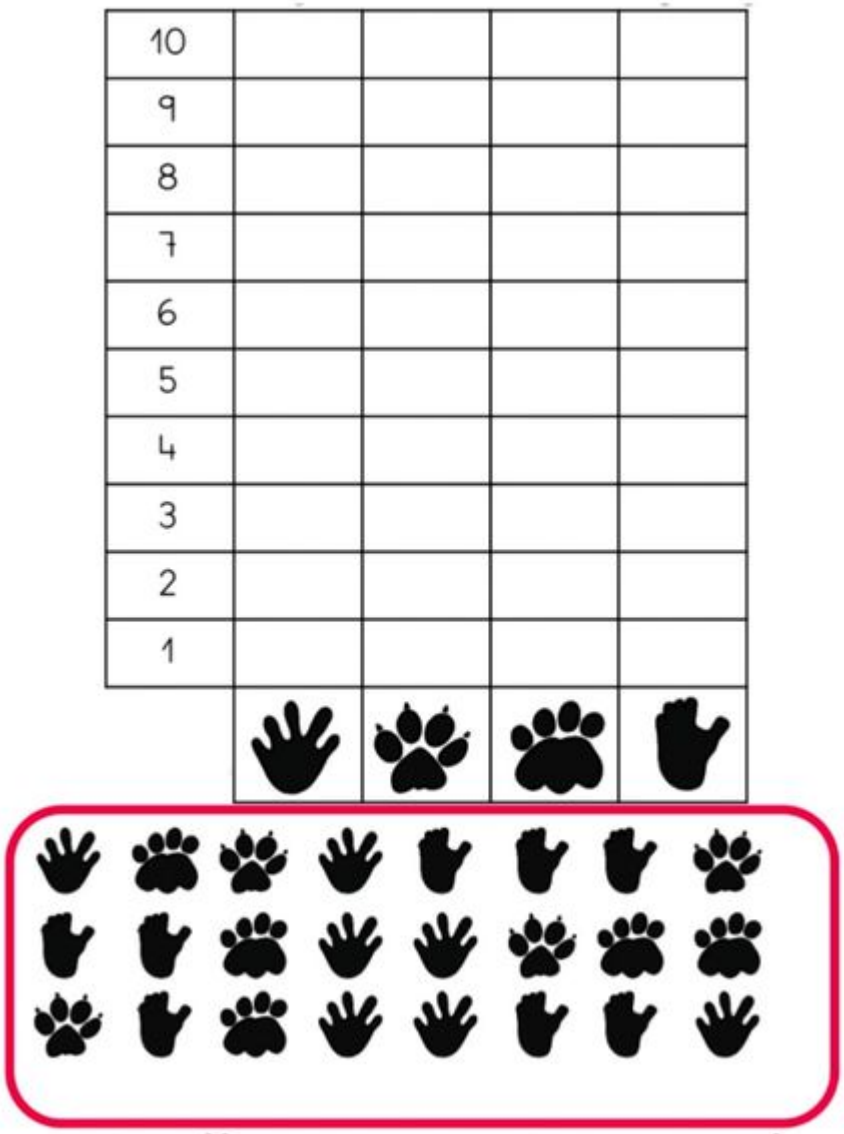

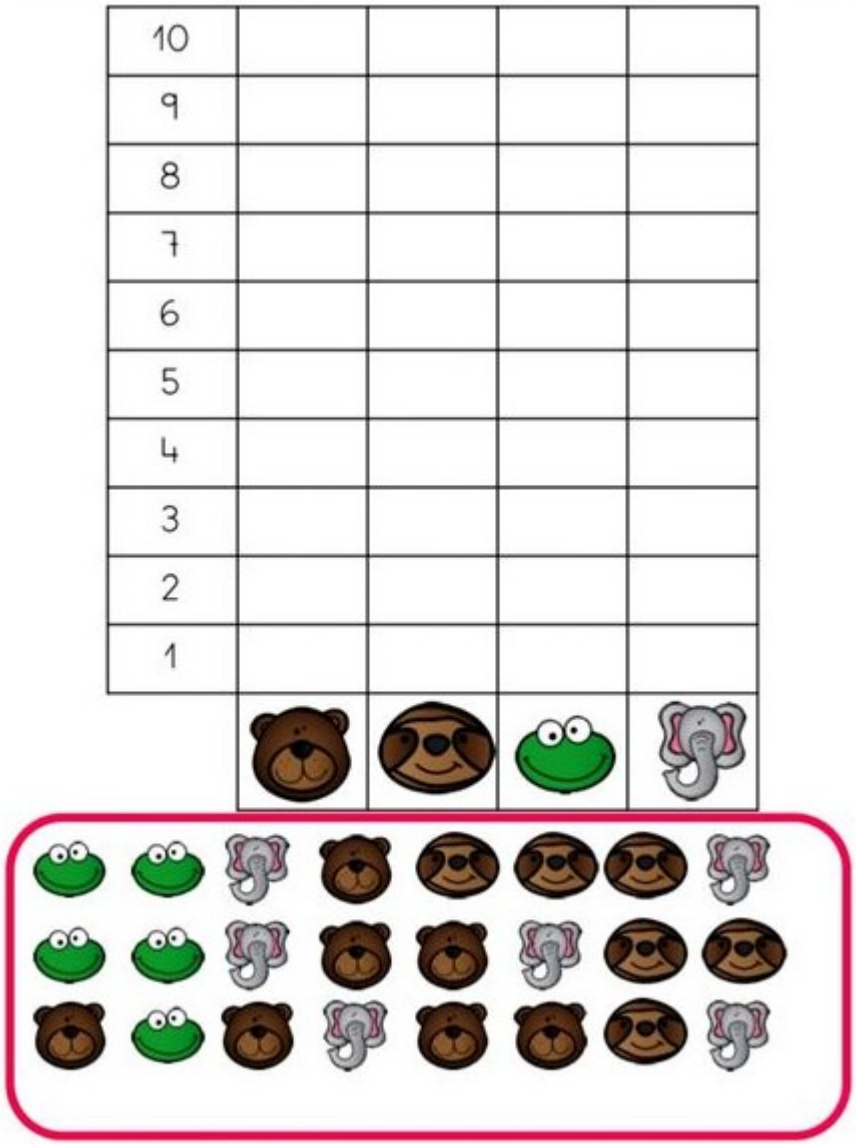

DIBUJAR GRÁFICAS

9						
8						
7						
6						
5						
4						
3						
2						
1						
	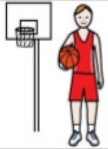	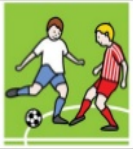	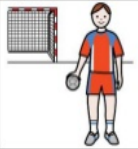	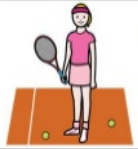	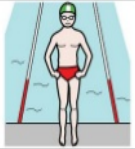	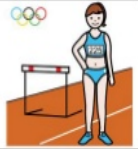

RESULTADOS DE LA ENCUESTA "¿QUÉ DEPORTE PRACTICAS?"

	ATLETISMO	BALONMANO	FÚTBOL	BALONCESTO	TENIS	NATACIÓN
Niños/as	2	1	6	8	3	4

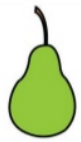	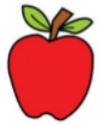	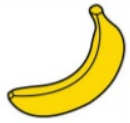	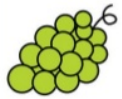	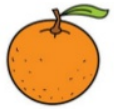	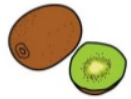
5	3	10	2	6	4

REPRESENTA LOS DATOS EN EL GRÁFICO. UTILIZA COLORES DIFERENTES.

10						
9						
8						
7						
6						
5						
4						
3						
2						
1						
	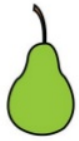	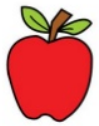	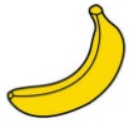	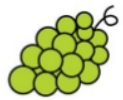	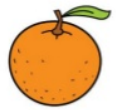	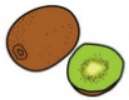

LEER E INTERPRETAR GRÁFICAS

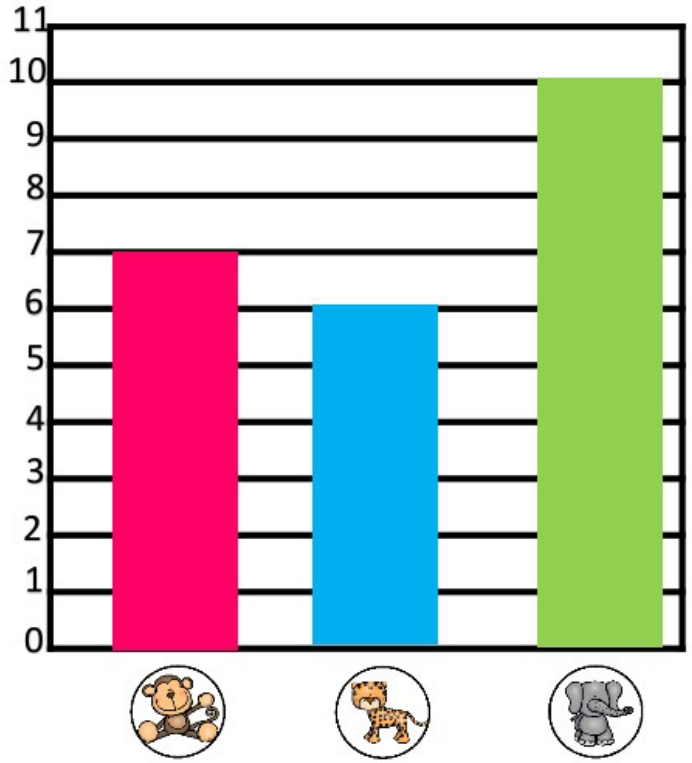

Responde:

¿Cuántos monos vio Ana? _____

¿Cuántos elefantes vio Ana? _____

¿Cuántos leopardos vio Ana? _____

¿Cuántos animales en total vio Ana? _____

¿Cuántos elefantes había más que monos? _____

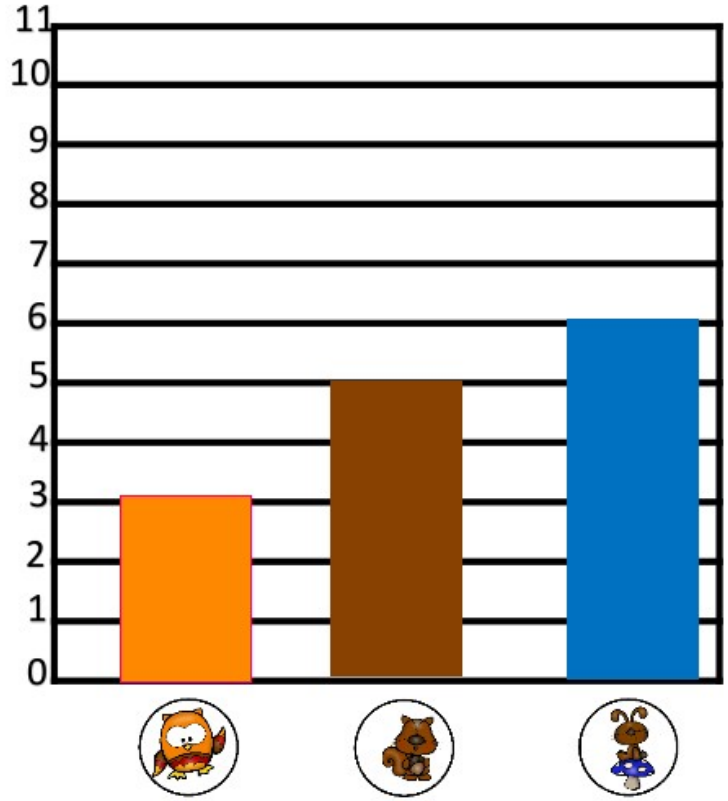

Responde:

¿Cuántos búhos vio María? _____

¿Cuántos conejos vio María? _____

¿Cuántas ardillas vio María? _____

¿Cuántos animales en total vio María? _____

¿Cuántos conejos había más que búhos? _____

LEER E INTERPRETAR GRÁFICAS

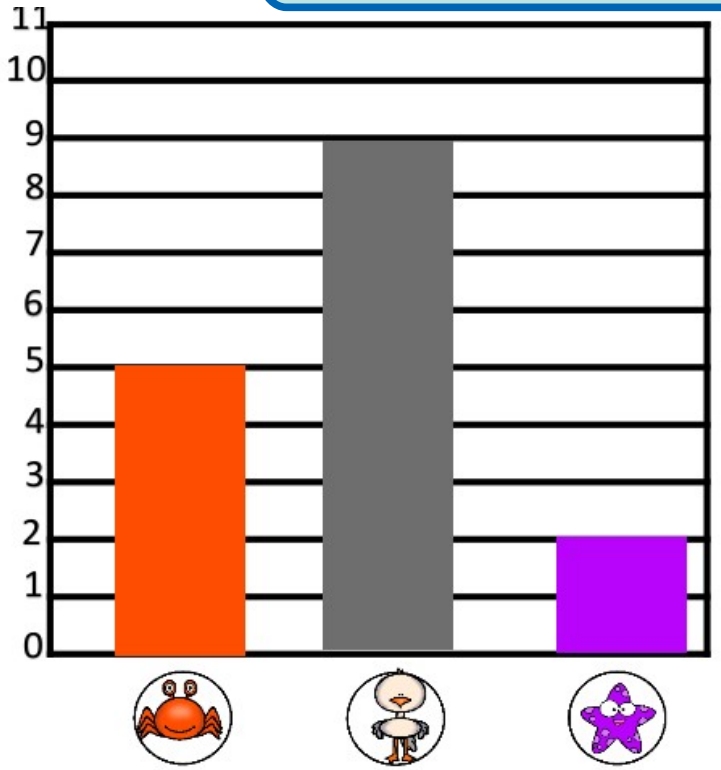

Responde:

¿Cuántos cangrejos vio Hugo? _____

¿Cuántas gaviotas vio Hugo? _____

¿Cuántas estrellas de mar vio Hugo? _____

¿Cuántos animales en total vio Hugo? _____

¿Cuántos cangrejos había menos que gaviotas? _____

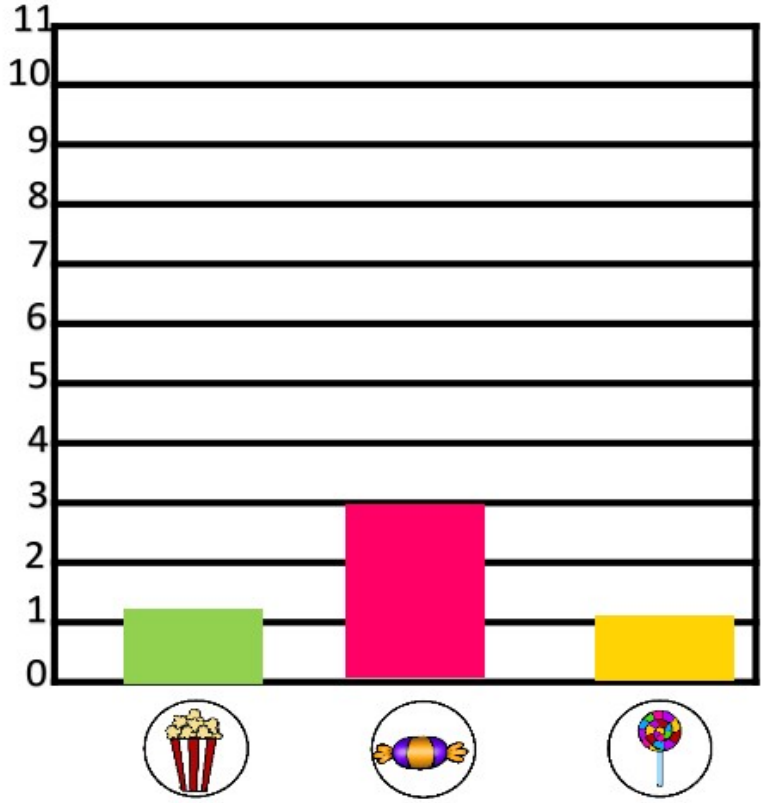

Responde:

¿Cuántos caramelos comió Noa? _____

¿Cuántas piruletas comió Noa? _____

¿Cuántas cajas de palomitas comió Noa? _____

¿Cuántos tipos de dulces en total comió Noa? _____

¿Cuántas piruletas había menos que caramelos? _____